Kümnendmurru jagamine

1.

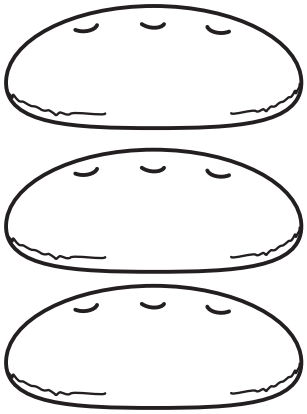

Ema ostis poest kolm pirukat
ja maksis nende eest 15,6 krooni.
Mitu krooni maksis üks pirukas?

15,6 kr

..... kr ..... kr ..... kr

2.

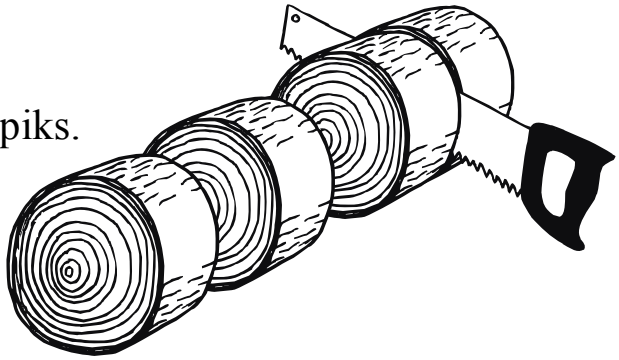

Palgi pikkus oli 4,8 meetrit.
Isa saagis palgi neljaks võrdseks jupiks.
Kui pikk on üks palgijupp?

4,8 m

..... m ..... m ..... m ..... m

3.

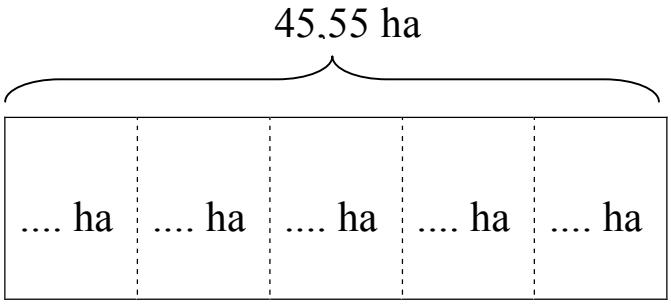

Isal oli viis poega.

Ta kinkis poegadele 45,55 hektarit metsa.

Pojad jagasid metsa omavahel võrdselt.

Mitu hektarit metsa sai iga poeg?

4.

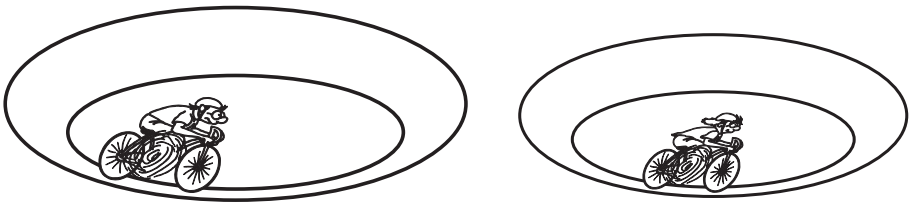

Poisid sõitsid jalgrattavõistlustel kolme ringiga kokku 12,3 km.

Tüdrukud sõitsid kahe ringiga kokku 6,4 km.

Kui pikk oli üks ring poiste rajal? Tüdrukute rajal?